4.

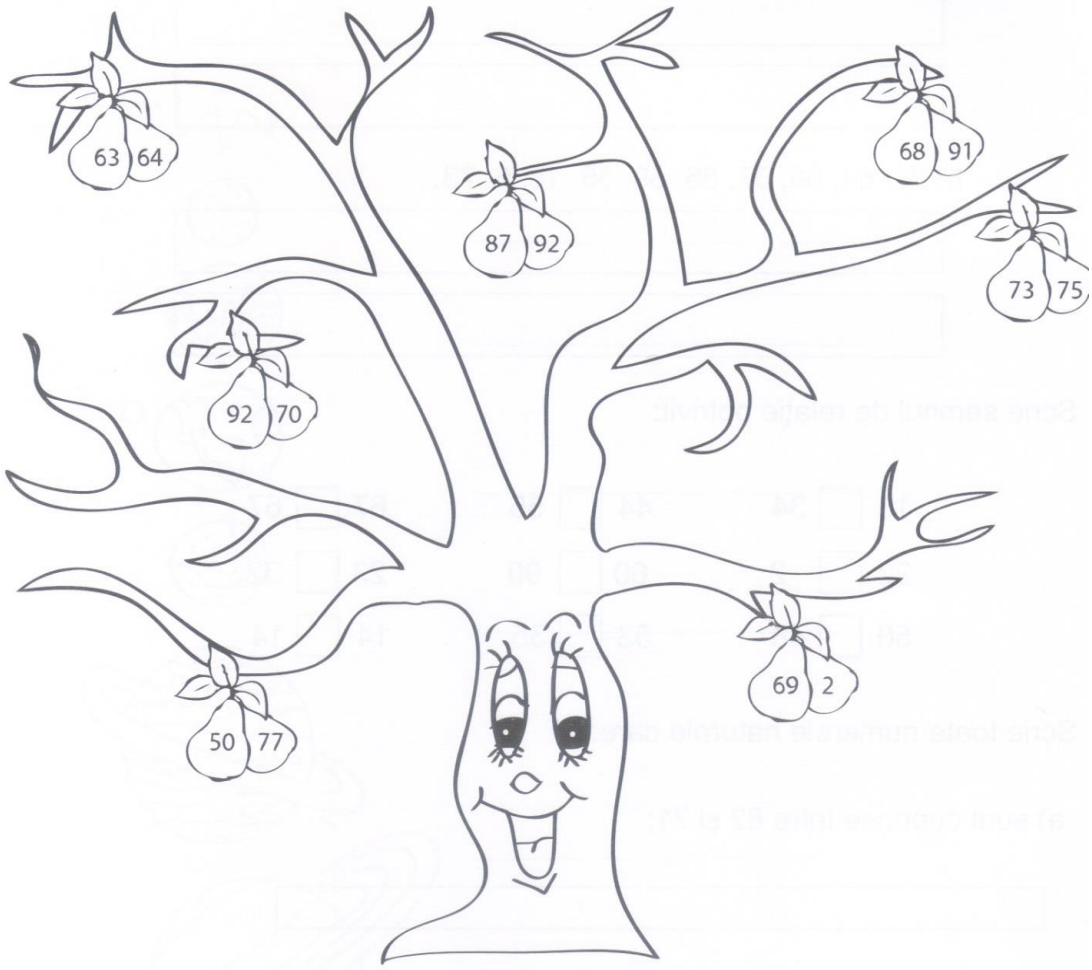

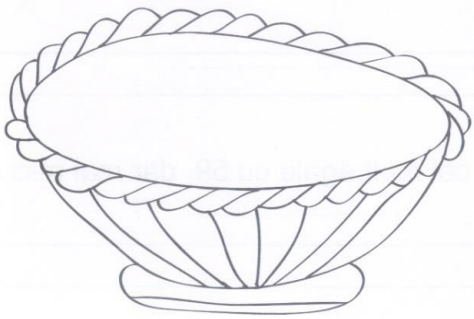

Culege din păr şi pune în coş numai perele cu numere cuprinse între 67 şi 78

Colorează apoi restul perelor.

4.

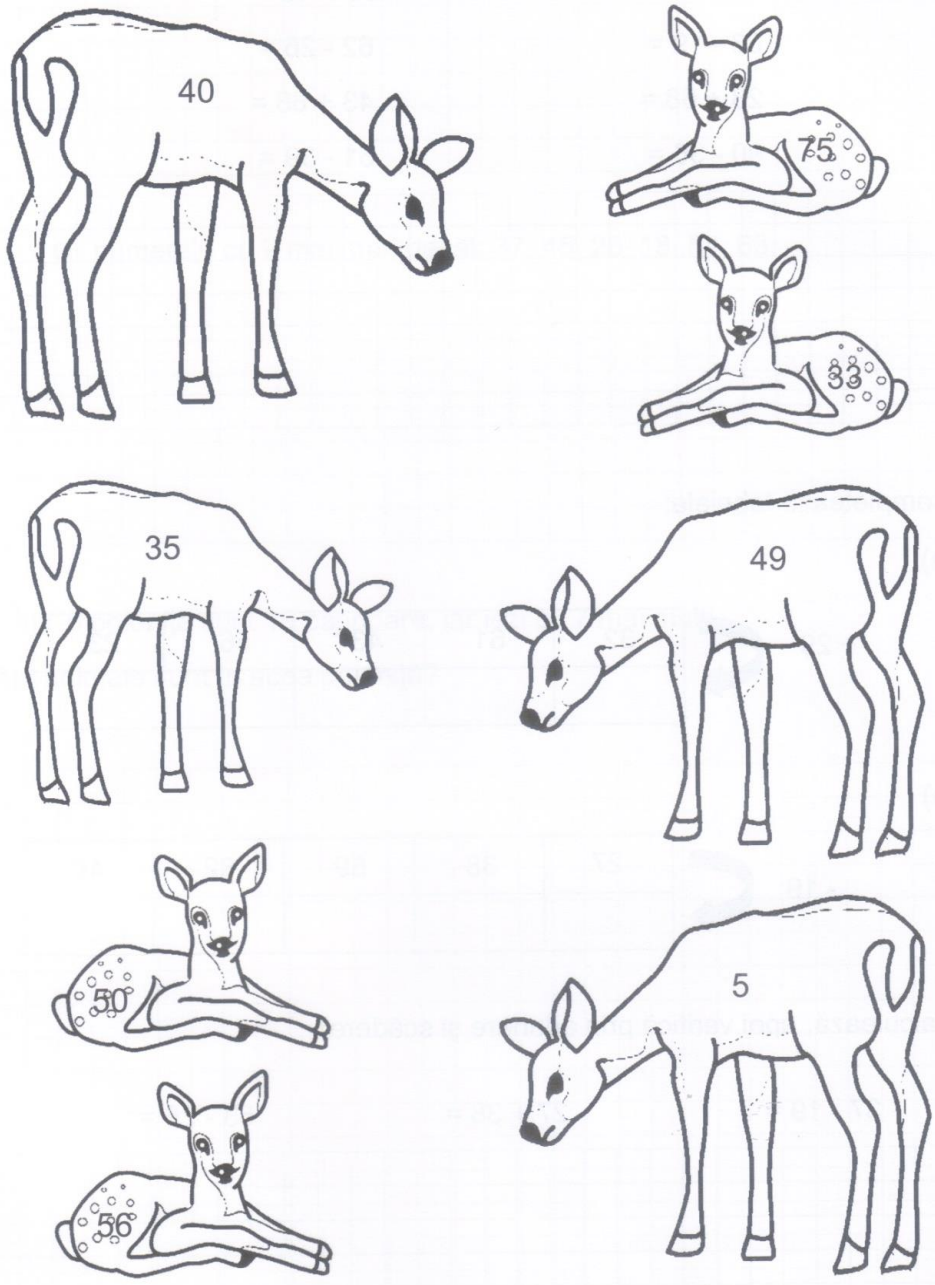

Ajută fiecare căprioară să-şi găsească ieduţul, ştiind că suma numerelor de pe blăniţa lor este:

a) 80; b) 105; c) 73; d) 85.

4.

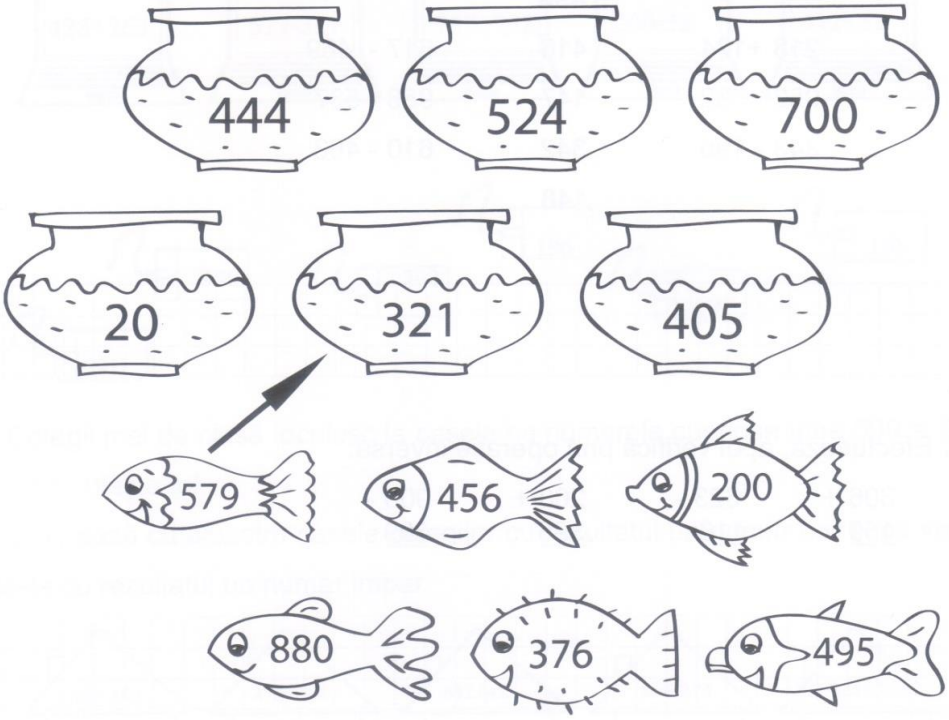

Din care vas a sărit fiecare peşte, ştiind că suma dintre numărul de pe vas şi numărul de pe peştişor este 900?

Colorează cu aceeaşi culoare peştele şi vasul din care a sărit.

Explică cum s-au adaptat peştii la mediul lor de viaţă.

8. Viețuitoarele s-au adaptat la diverse medii de viață: temperaturi ridicate sau scăzute, mod de hrănire, diferite tipuri de sol.

Realizează corespondența dintre viețuitoare și mediul în care trăiesc.

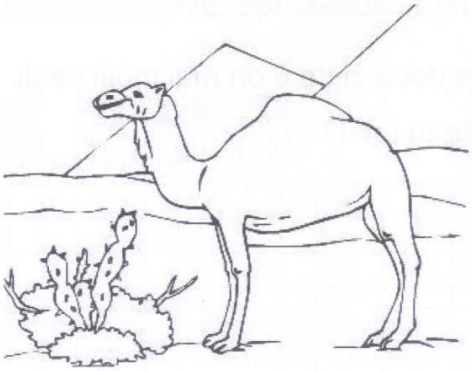

teren stâncos

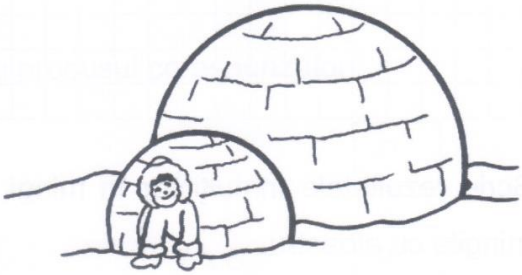

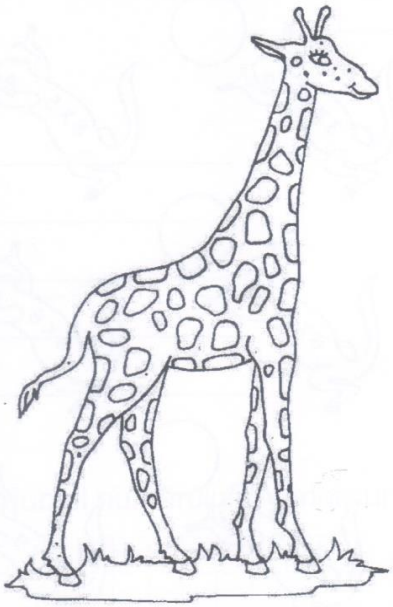

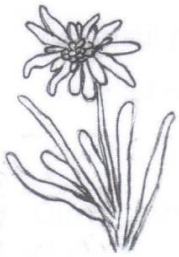

temperaturi scăzute

copaci înalți

deşert